1ねんせい

さくらんぼけいさん ひきざん ステップ２（8）

ねん　　くみ　なまえ

(1) 15-8=

10

(2) 16-7=

10

(3) 13-6=

10

(4) 12-3=

10

(5) 14-6=

10

(6) 12-4=

10

(7) 11-7=

10

(8) 13-8=

10

(9) 17-9=

10

(10) 11-3=

10

(11) 16-9=

10

(12) 15-9=

10

(13) 12-4=

10

(14) 11-2=

10

(15) 17-8=

10

(16) 14-9=

10

幼児・小学生・中学生向けの無料学習プリントサイト 学習プリント.com

このプリントはウェブサイトで無料ダウンロードできます　http:// 学習プリント .com